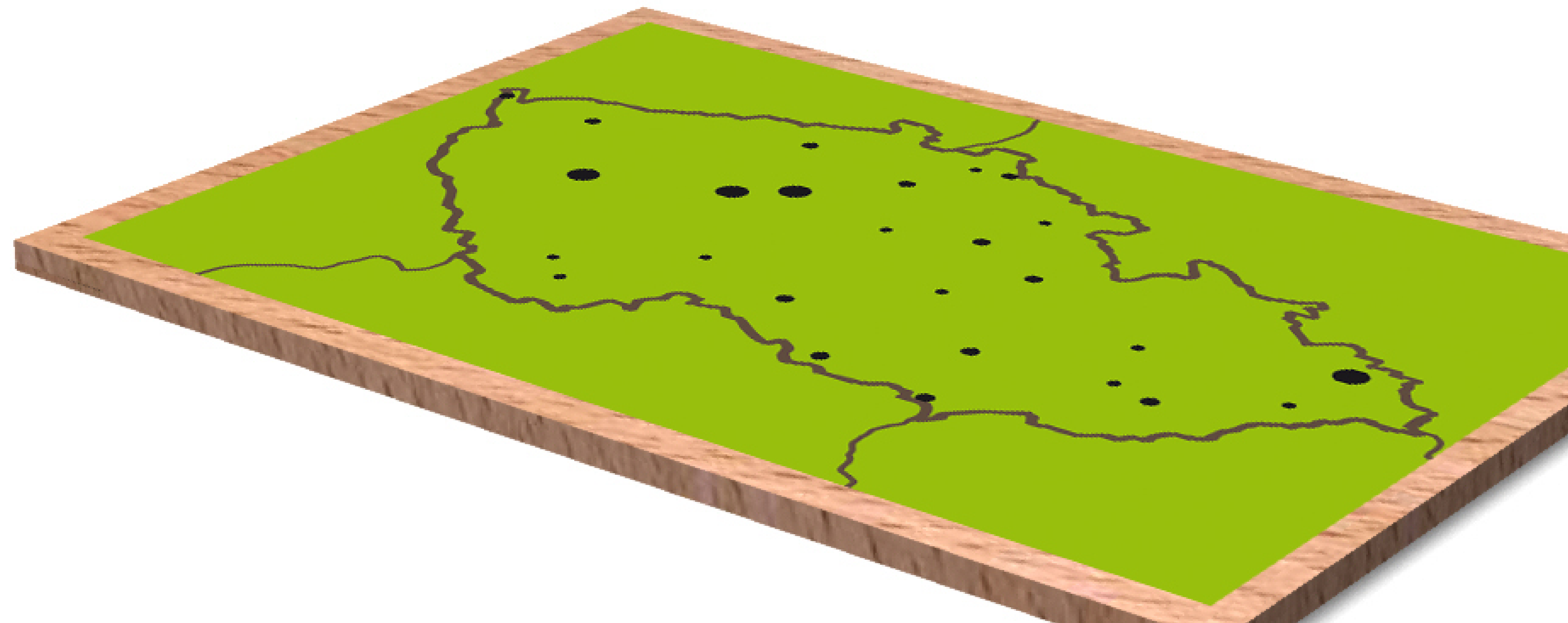
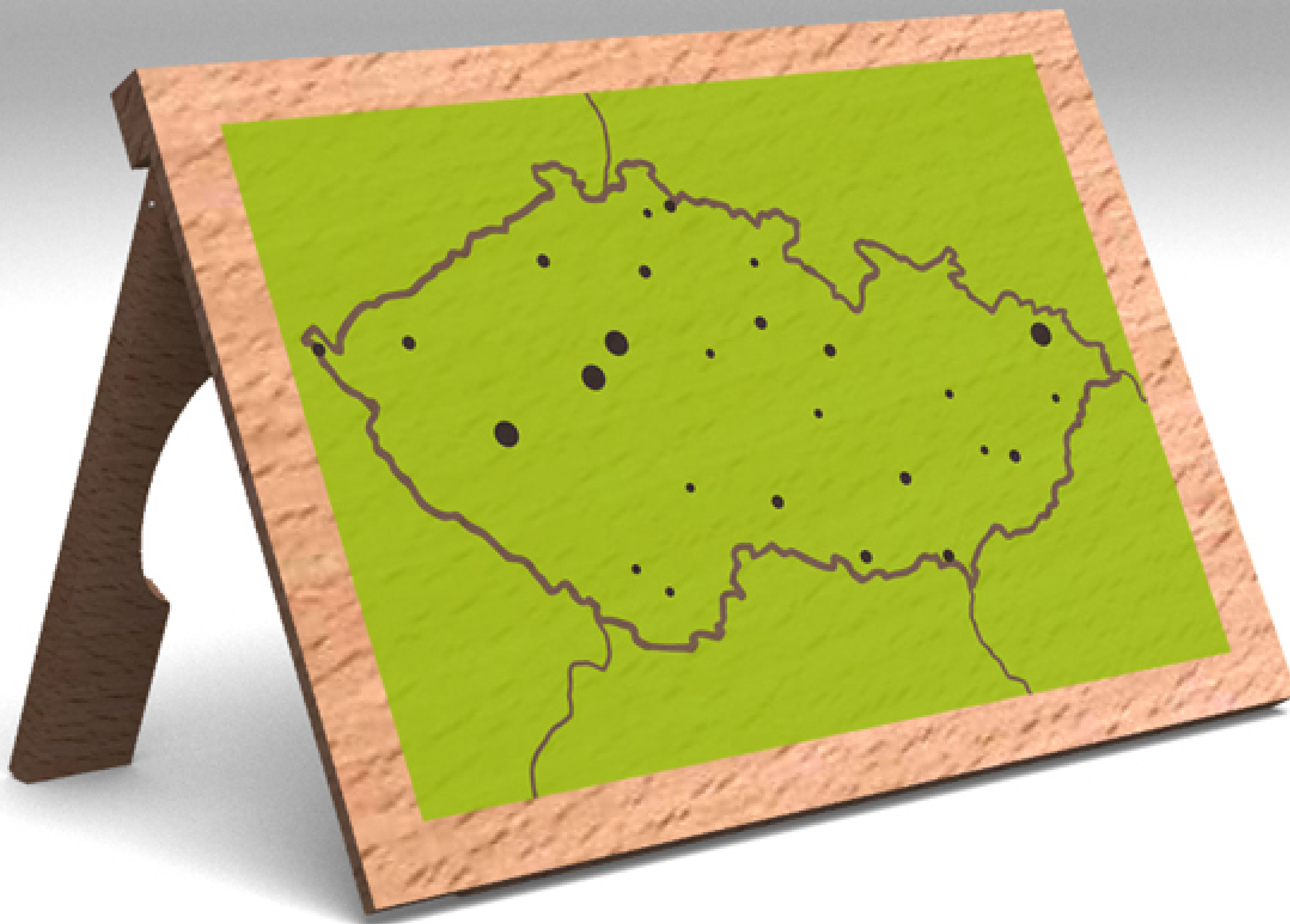


# HRA - Výuková tabulka



Kateřina Moravcová UTB | FMK | 2. ADE | 2017





## HRA - Výuková tabulka

- výuková tabulka s termochromickou barvou
- pro děti ze ZŠ/SŠ na hodiny zeměpisu
- možnost více verzí obtížnosti
- zelená barva, představuje povrch země (trávník)



## HRA - Tabulka

- možnost držení v ruce nebo použití stojánku

## HRA - Funkce

- odpovědět na otázku
- otočit tabulku
- najít město na mapě


1. Hlavní město České republiky  
2. Kde se nachází chrám Sv. Barbory  
3. Město, jehož historické centrum je zapsán na seznamu Unesco  
4. Kostel Sv. Jana Nepomuckého na Zelené hoře  
5. Místo narození Bedřicha Smetany  
6. Zámecký a parkový areál na Jihu Moravy  
7. Město, kde stojí sloup Nejsvětější Trojice  
8. Vila Tugendhat (2. největší město v ČR)  
9. Místo, kde leží hrad postavený za Kárla IV.  
10. Známý koncentrační tábor  
11. Město, kde se koná mezinárodní filmový festival  
12. Historické město s arcibiskupským zámkem  
13. Město založené husity a které leží na řece Lužnici  
14. Koňské závodiště a výroba perníku  
15. Vesnice postavena ve stylu selského baroka  
16. Baťovo město  
17. Těžební město (3. největší v ČR)  
18. Město, kde je soubor Braunových soch  
19. Město proslavené výrobou aut Škoda  
20. Nejzápadněji položené město ČR  
21. Velká výroba piva (Pilsner Urquell)  
22. Zavařeniny Znojma  
23. Skanzen na Východě Moravy  
24. Výroba skleněných korálků  
25. Významné horské letovisko

Praha

Terezín

## HRA - Rozměry

- rozměry vychází z formátu A4, aby se s tabulkou dobře manipulovalo



Kateřina Moravcov UTB | FMK | 2. ADE | 2017

Děkuji za pozornost

